



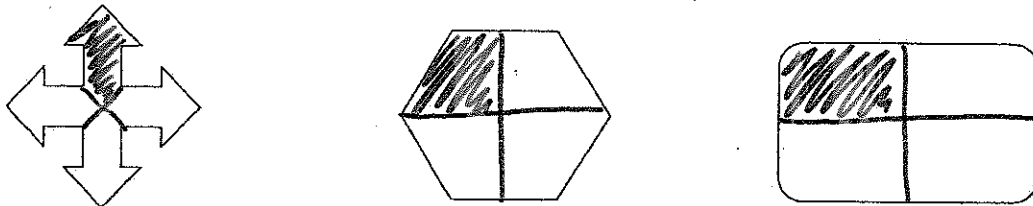
1. Entoure les objets qui sont séparés en parties égales.



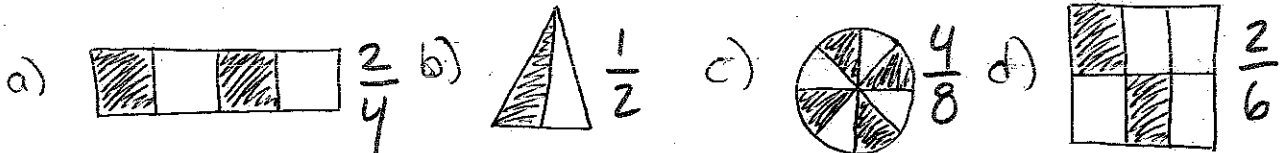
2. Fractionne les figures suivantes et colorie $\frac{1}{2}$ de chacune.

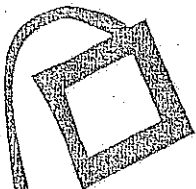


3. Fractionne les figures suivantes et colorie $\frac{1}{4}$ de chacune.



4. Identifie les fractions suivantes.





Calcule le périmètre et l'aire des figures.

