Mathématiques

Prénom: Corrigé
Date: _____

1. Trouve 2 façons différentes de représenter les nombres suivants.

	1re façon	2e façon
a) 92	||| ||| ○○ |||	||| || ○○○○○ ○○○○○ ||| ○○
b) 28	|| ○○○○○ ○○○		○○○○○ ○○○○○ ○○○○○ ○○○
c) 50	|||||	|||| ○○○○○ ○○○○○
d) 16		○○○○○ ○	○○○○○ ○○○○○ ○○○○○ ○

2. Colorie:
   a) en **bleu** les ballons dont les nombres sont compris **entre** 47 et 56;
   b) en **rouge** les ballons dont les nombres viennent **avant** 42;
   c) en **vert** les ballons dont les nombres viennent **après** 58.

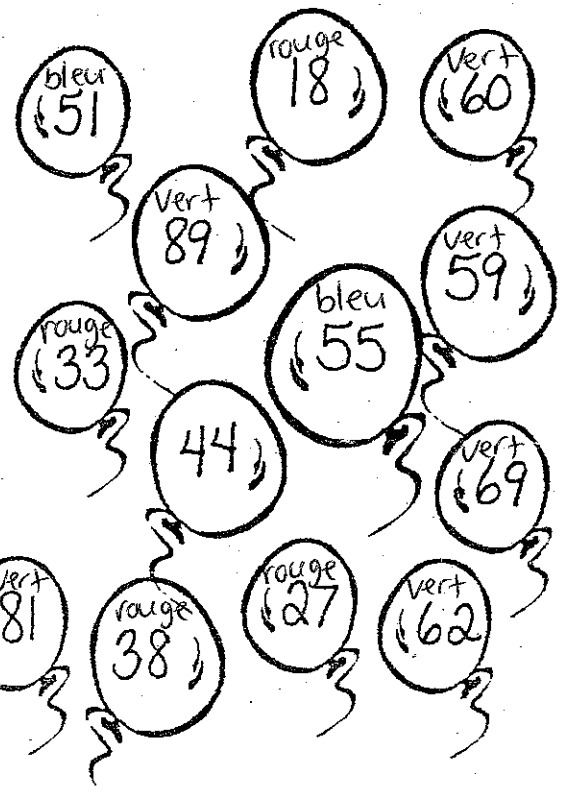

Quel est le nombre secret? 44

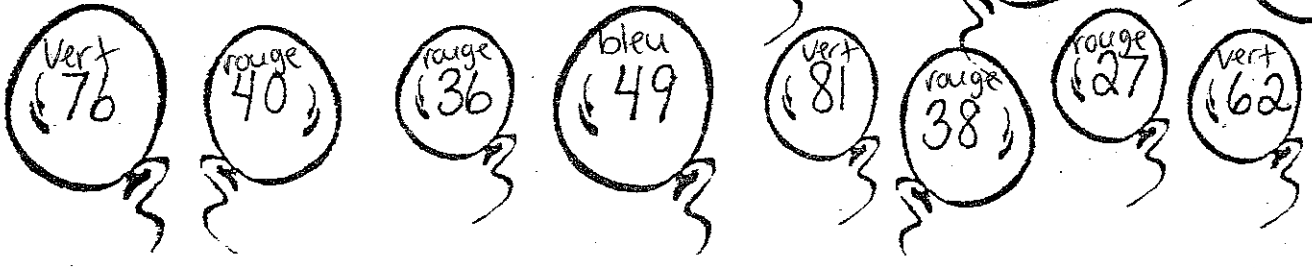

Nom : _____

1. Regroupe par dizaines et inscris ton résultat.

a)

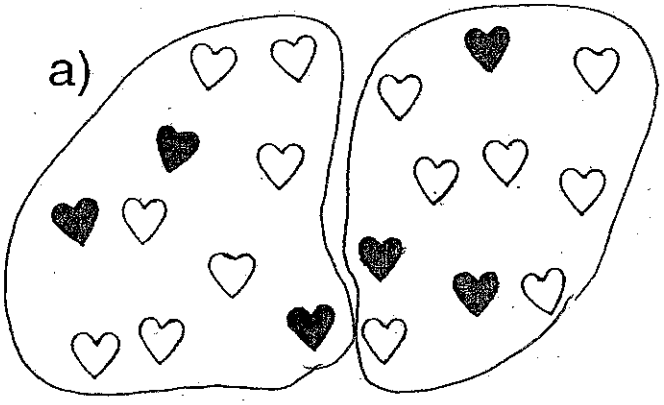

dizaines	unités
2	0

b)

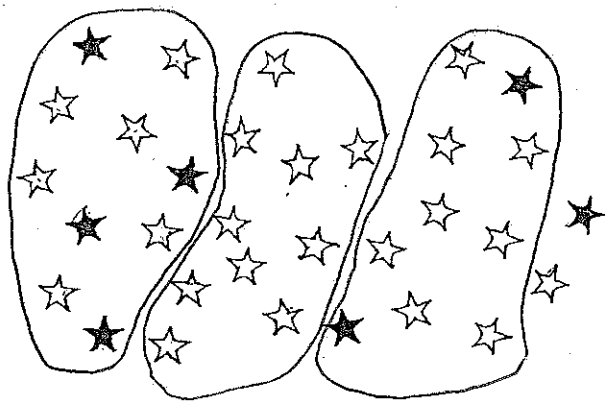

dizaines	unités
3	2

c)

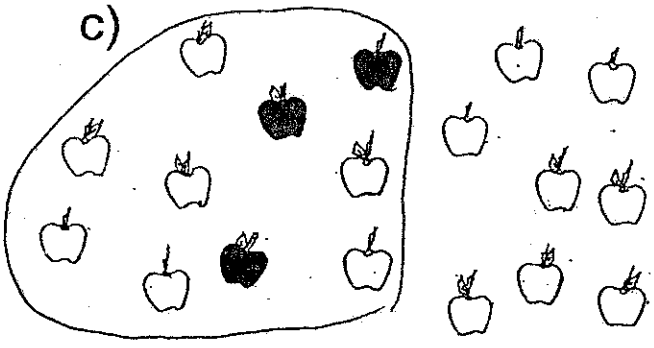

dizaines	unités
1	8

d)

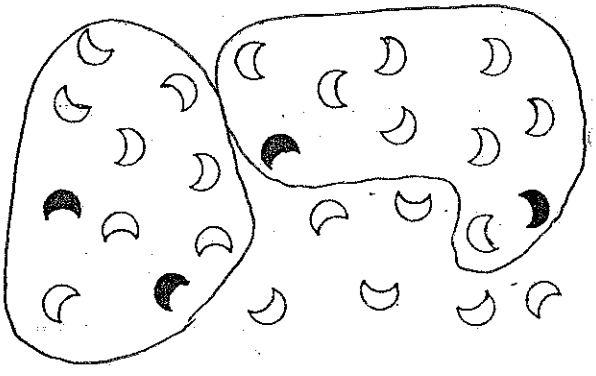

dizaines	unités
2	6

e)

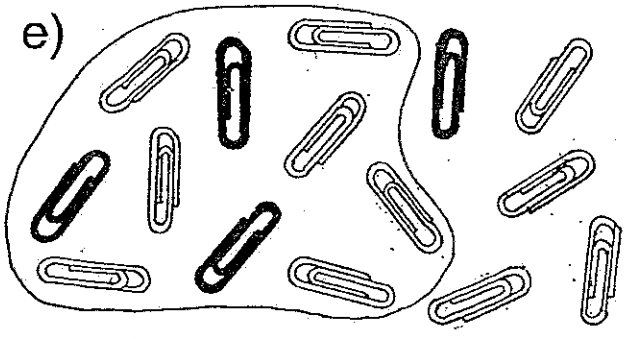

dizaines	unités
1	5

f)

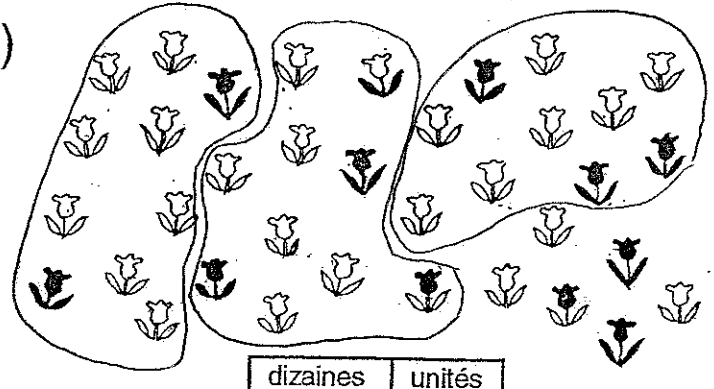

dizaines	unités
3	6